0a

Actividad Dibrujito

Nombre : _____

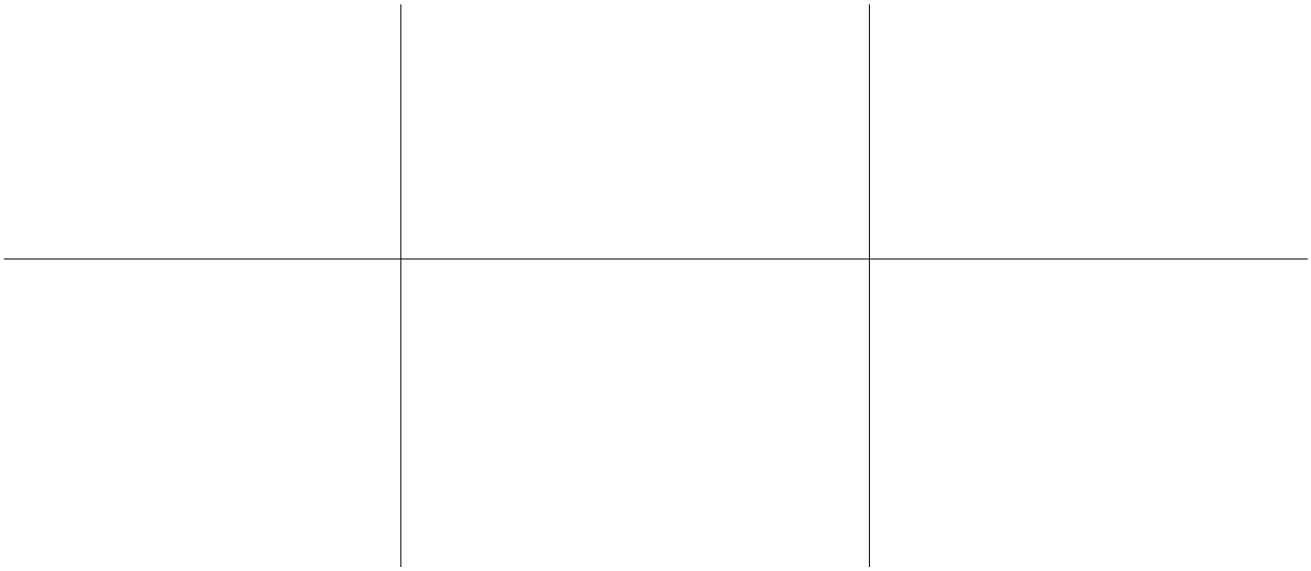

Investiga con tus compañeros y/o profesor qué son las rectas paralelas.**(ultimadamente averígualo en internet)**.
Dibuja enseguida 6 ejemplos *(en diversas posiciones)*

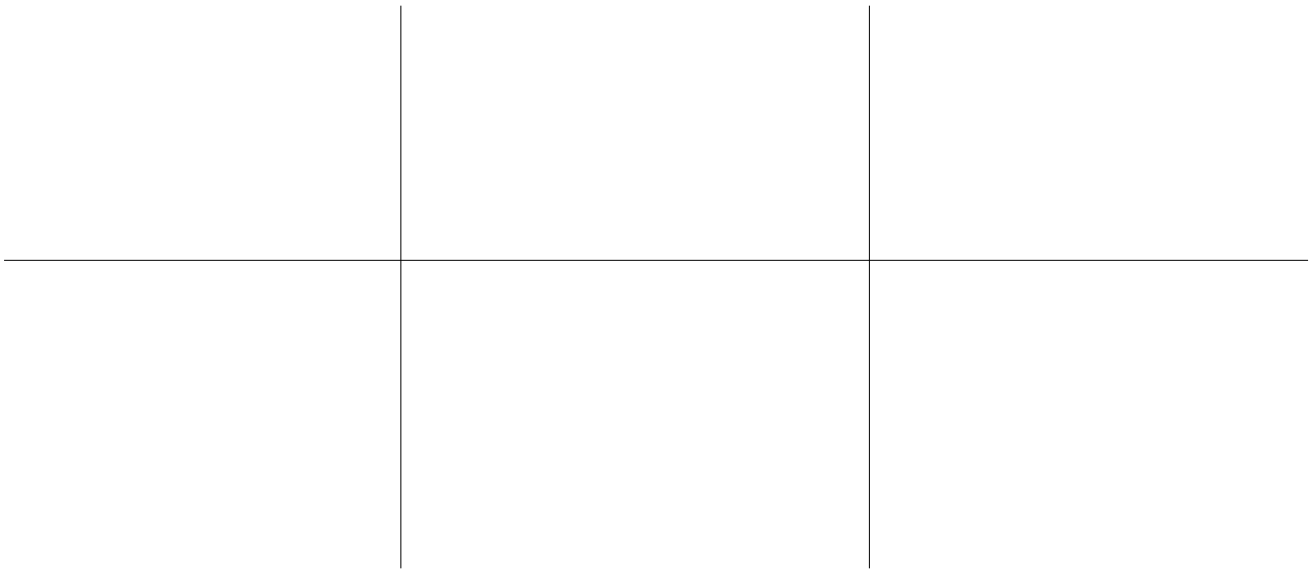

Investiga con tus compañeros y/o profesor qué son las rectas perpendiculares.**(ultimadamente averígualo en internet)**.
Dibuja enseguida 6 ejemplos *(en diversas posiciones)*

0b

Actividad Dibrujito

Nombre : _____

Investiga con tus compañeros y/o profesor qué es un ángulo recto, uno agudo y uno obtuso .**(ultimadamente averígualo en internet)**. Dibuja enseguida varios ejemplos *(en diversas posiciones)*

Ángulos rectos	Ángulos agudos	Ángulos obtusos

1

Actividad Dibrujito

Nombre : _____

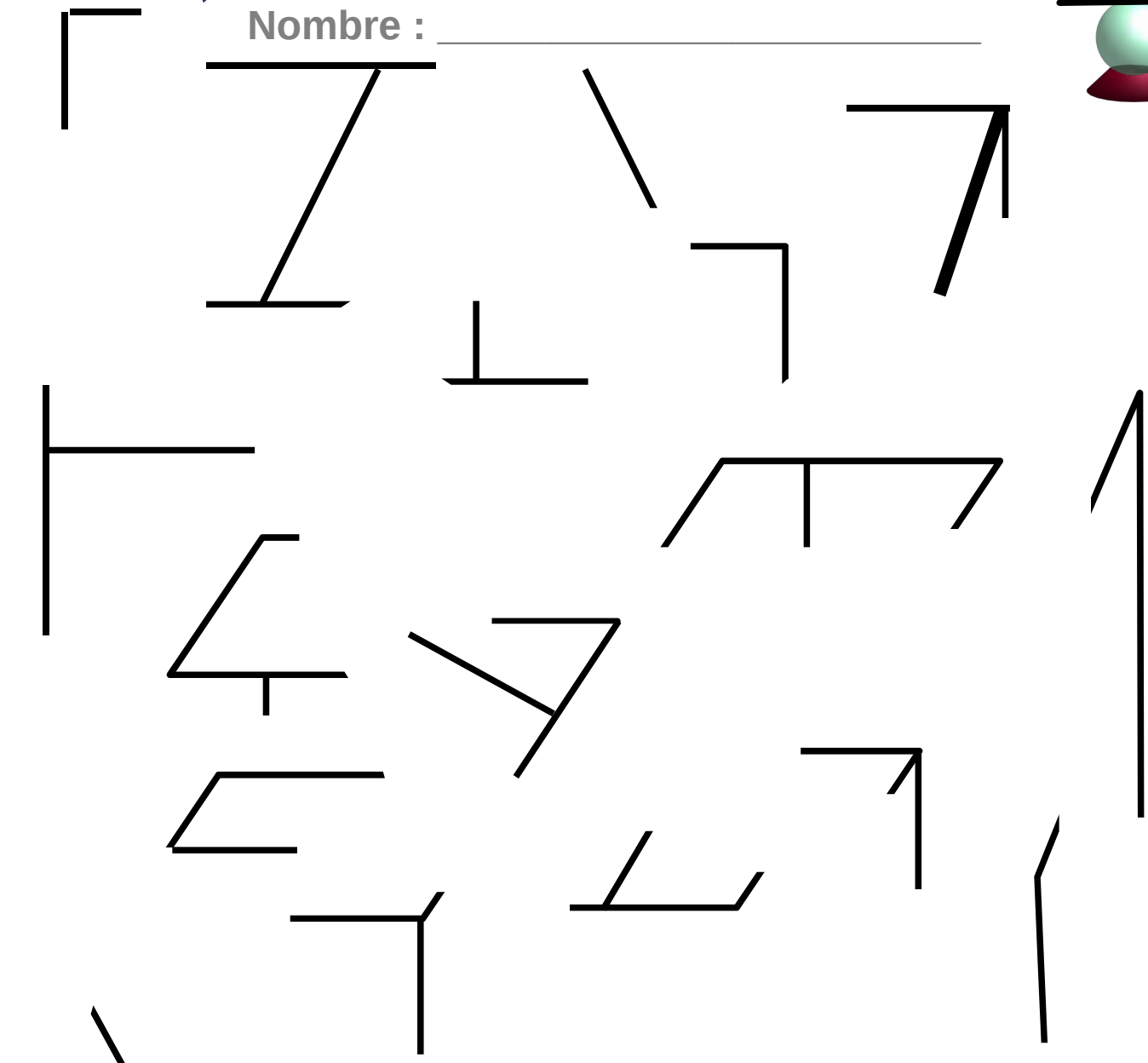

Señala todos los ángulos rectos con **rojo**, los agudos con **azul**, los obtusos con **verde** y las paralelas únelas con **morado**

Entrega la hoja a tu profesor
Antes de continuar

Visita :
http://dinamate.org

2

Actividad Dibrujito

Nombre : _____

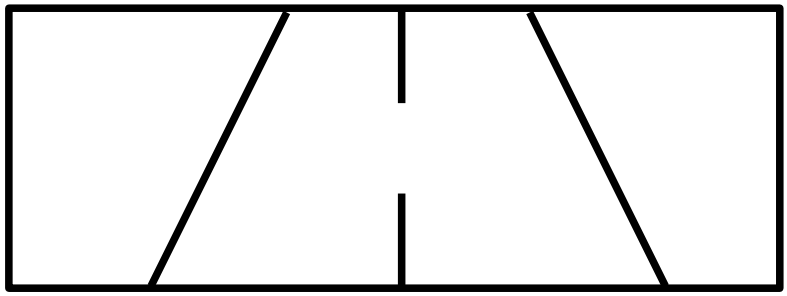

¿Que tal ahora?, ¿Que será este dibrujo?, pide ayuda a tus compañer@s y/o profesor(a)

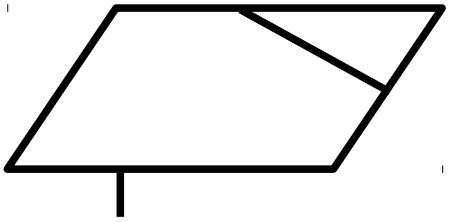

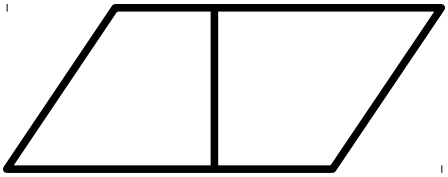

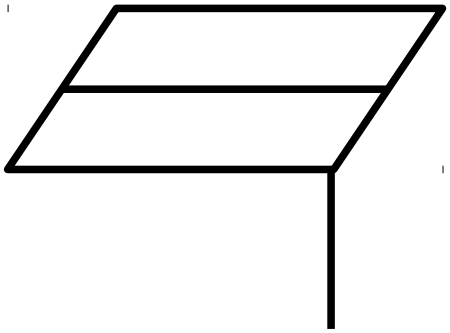

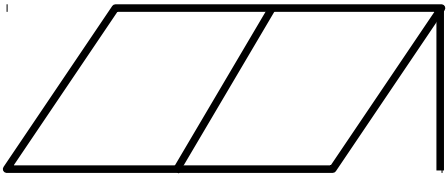

Completa el dibrujo y coloréalo a tu gusto

(Usa la hoja de cotejo)

Visita :
http://dinamate.org

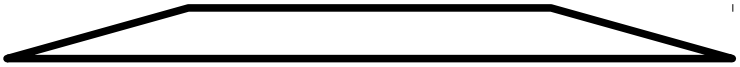

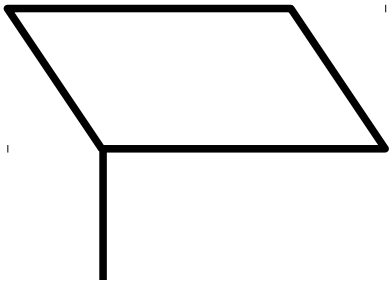

3

Actividad Dibrujito

Nombre : _____

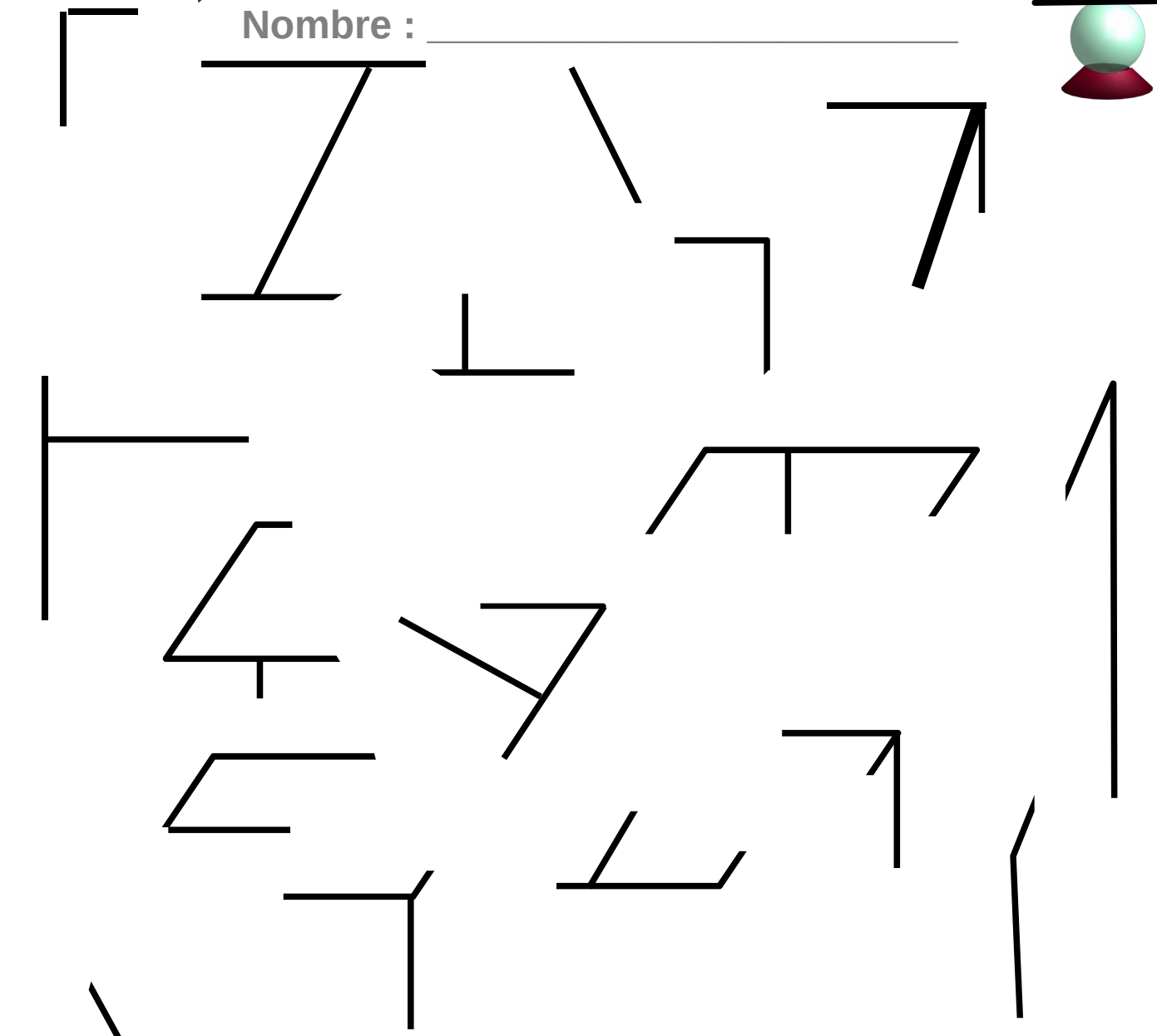

Señala ahora sí, todos los ángulos rectos con **rojo**, los agudos con **azul**, los obtusos con **verde** y las paralelas únelas con **morado**

Visita :
http://dinamate.org

4

Actividad Dibrujito

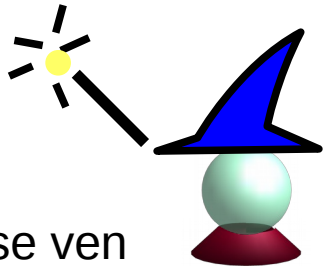

Nombre : _____

Pregunta : ¿Los ángulos rectos siempre /nunca se ven rectos?, ¿Que tal los agudos?, ¿y los obtusos?, ¿que me dices de las paralelas?,¿cómo se pueden percibir cada un@ de ell@s?

_____
_____
_____
_____
_____
_____
_____
_____
_____

Explica ampliamente y da ejemplos de ello :

_____
_____
_____
_____
_____
_____
_____
_____
_____
_____
_____
_____
_____
_____

Visita :

http://dinamate.org

5

Actividad Dibrujito

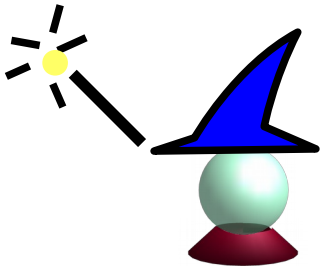

Nombre : _____

Define abstracción : _____

_____

_____

_____

_____

_____

¿Por qué las figuras no se hacen como en el plano se ven?
(Explica)_____

_____

_____

_____

_____

_____

_____

Da **ejemplos** de descubrimientos de ***"objetos"*** que los sentidos no perciban_____

_____

_____

_____

_____

_____

_____

_____

_____

_____

Visita :

http://dinamate.org

Actividad Dibrujito

Hoja de “cotejo”

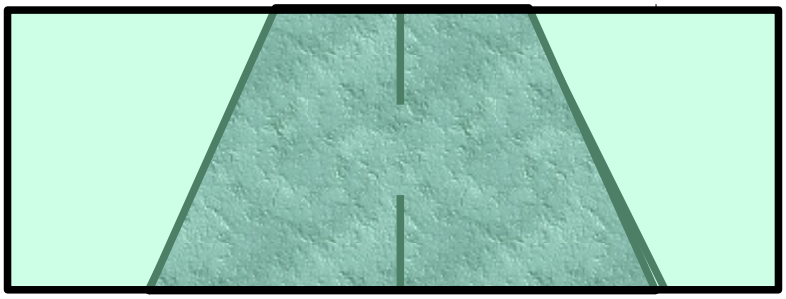

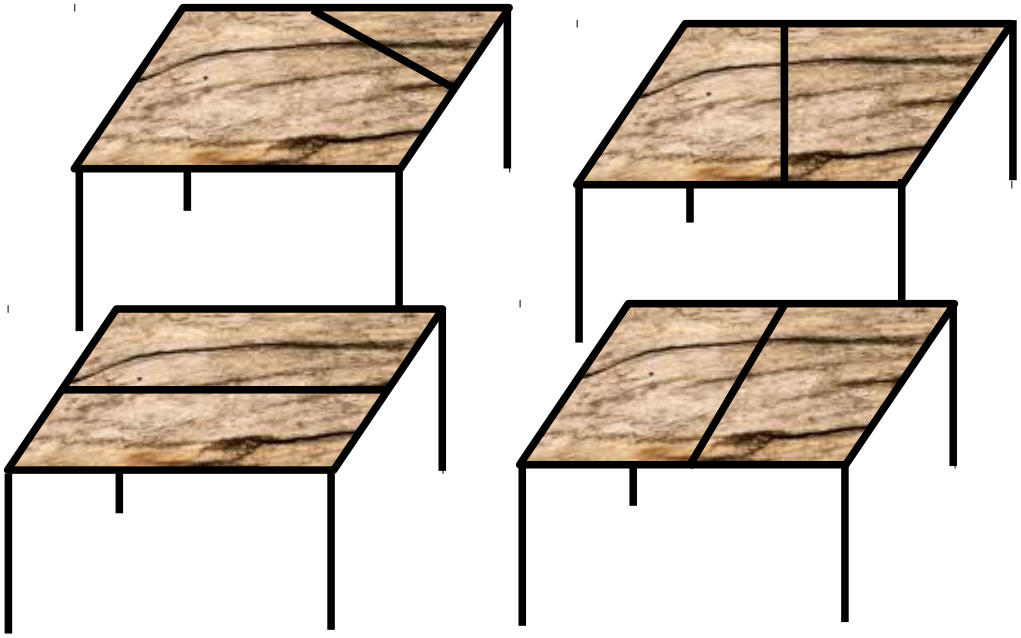

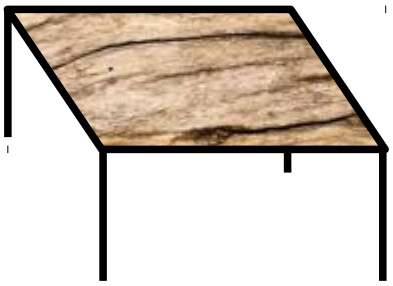

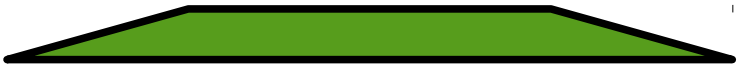

¿Verdad que la vista engaña?. Es por eso que para generar abstracción, las figuras se deben hacer “feas”

Visita :

http://dinamate.org

Pide a tu maestr@ más ejemplos de hechos que engañan a los sentidos